いくつといくつ

# いくつといくつ①

ねん　くみ　ばん

なまえ

## 1 かずだけ ○ に いろを ぬりましょう。

① 5 は 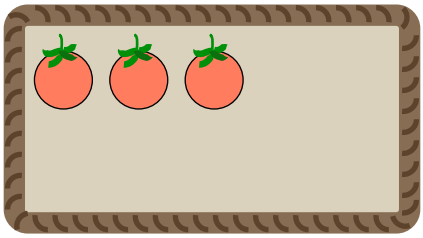 と 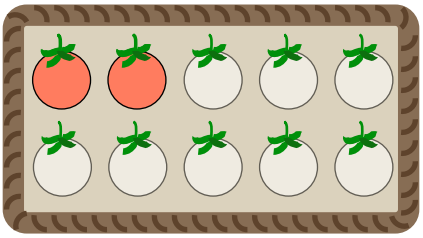

② 5 は 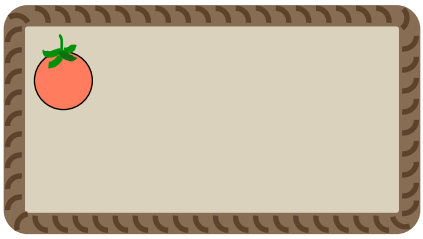 と 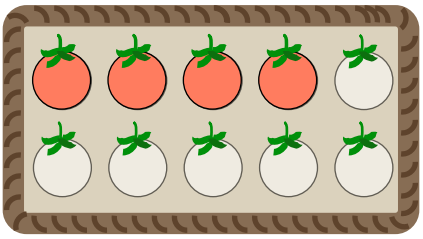

## 2 □ に かずを かきましょう。

① 5 は 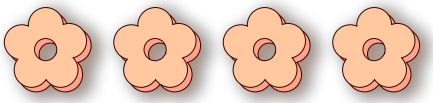 4 と 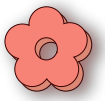 1

② 5 は 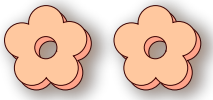 2 と 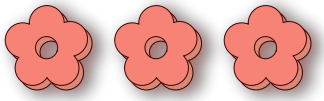 3

いくつといくつ

# いくつといくつ②

ねん　　くみ　　ばん

なまえ

## 1 かずだけ ○ に いろを ぬりましょう。

① 6 は 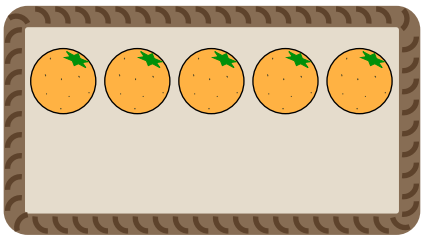 と 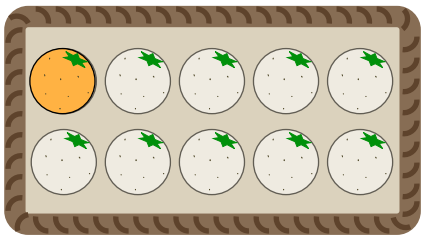

② 6 は 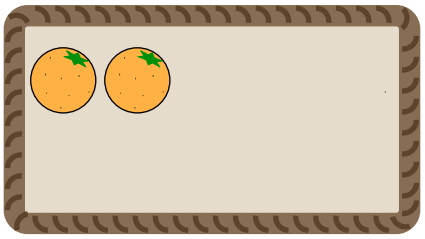 と 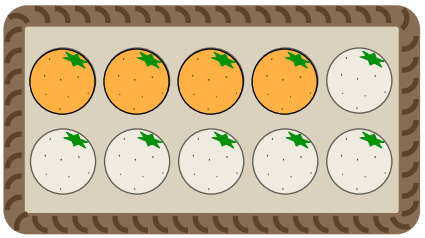

## 2 □ に かずを かきましょう。

① 6 は 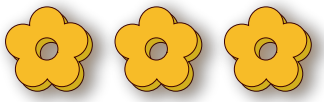 3 と 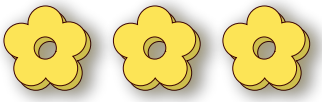 3

② 6 は 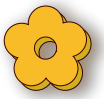 1 と 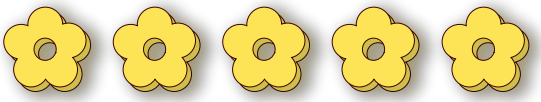 5

いくつといくつ

# いくつといくつ③

ねん　くみ　ばん

なまえ

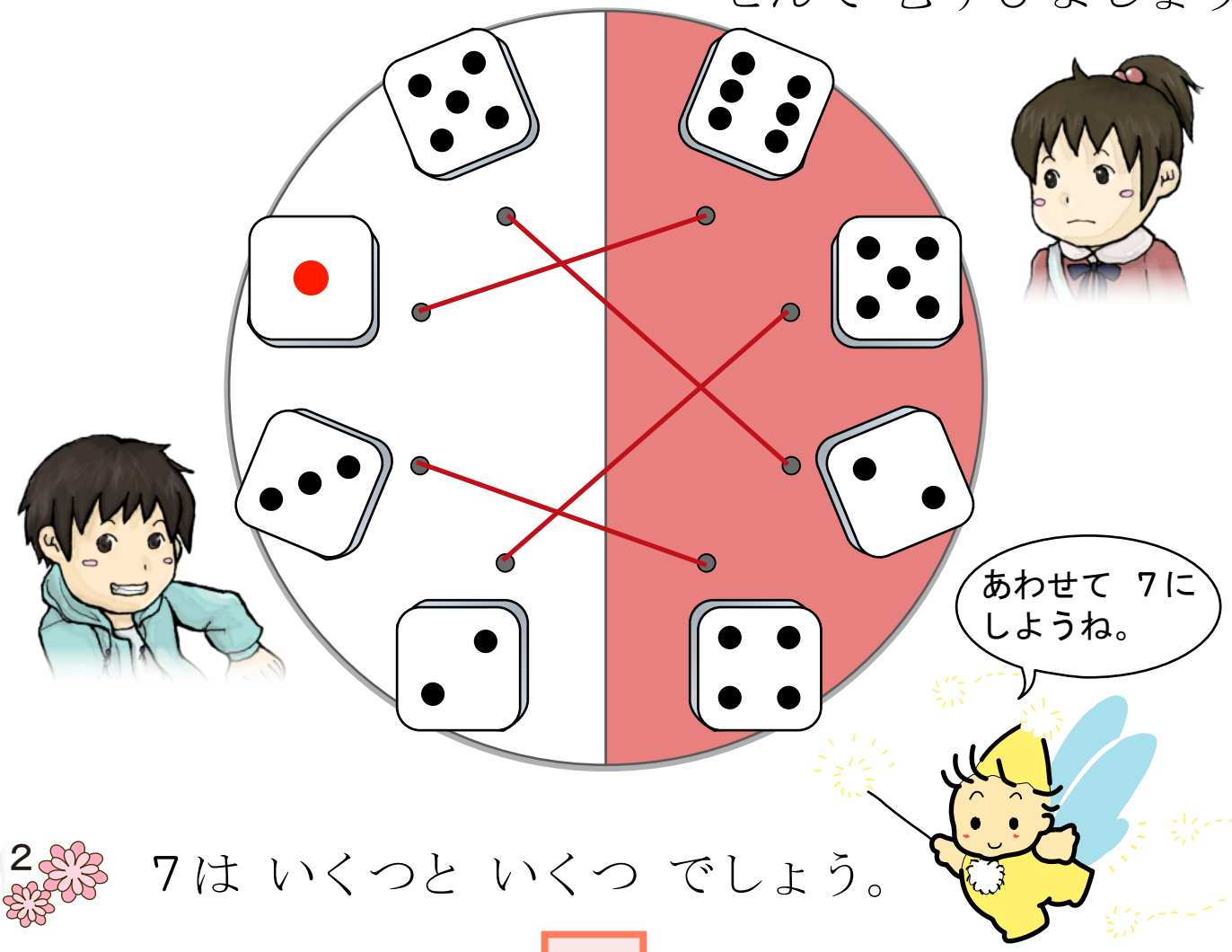

1 ちいむ ちいむ あわせて 7に なるように せんで むすびましょう。

2 7は いくつと いくつ でしょう。

1 7は 5と 2

2 7は 1と 6

いくつといくつ

# いくつといくつ④

ねん　　くみ　　ばん

なまえ

8 は いくつと いくつ でしょう。
○ に いろを ぬって □ に かずを かきましょう。

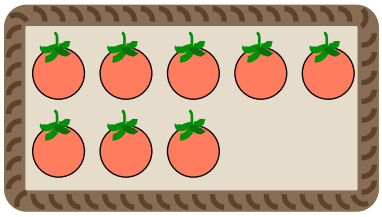

8

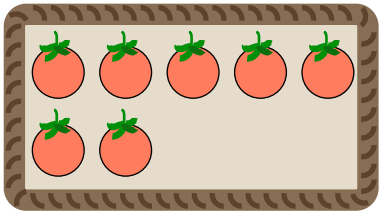

7 と 1

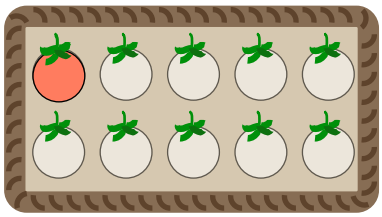

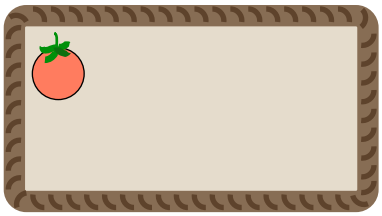

1 と 7

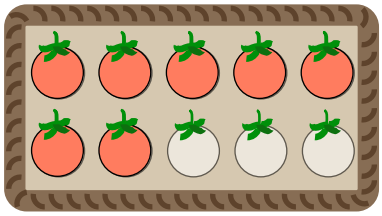

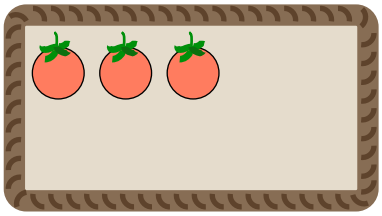

3 と 5

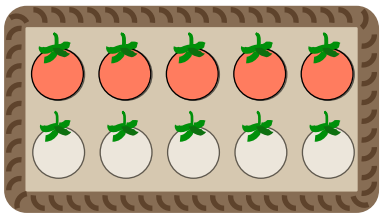

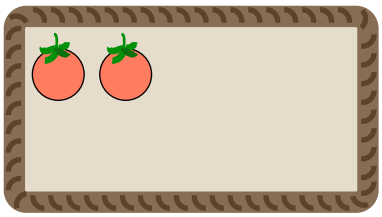

2 と 6

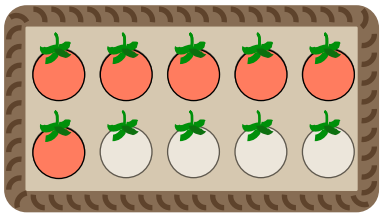

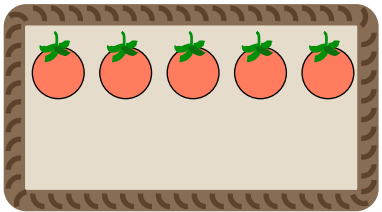

5 と 3

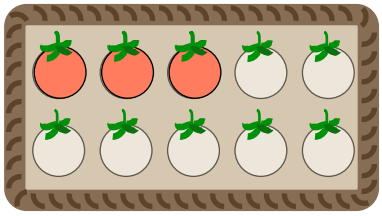

いくつといくつ

# いくつといくつ⑤

ねん　　くみ　　ばん

なまえ

9は いくつといくつ でしょう。

○に いろを ぬって □に かずを かきましょう。

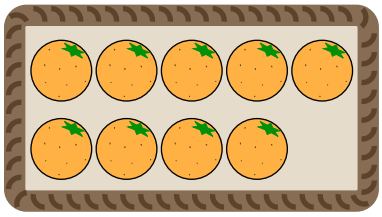

9

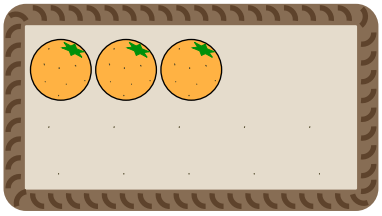

3 と 6

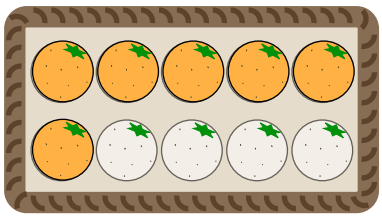

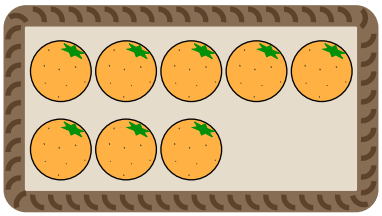

8 と 1

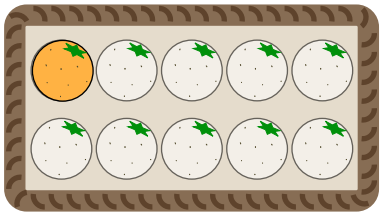

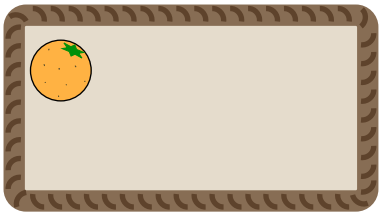

1 と 8

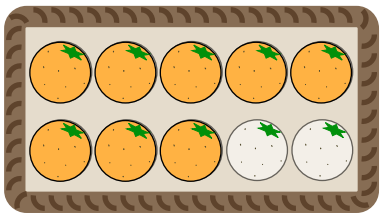

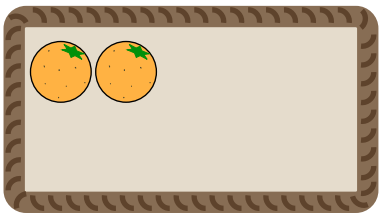

2 と 7

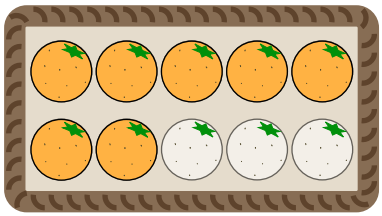

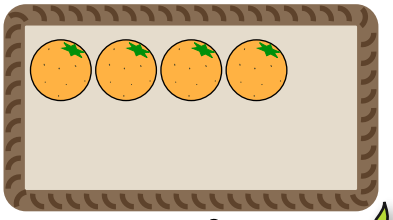

4 と 5

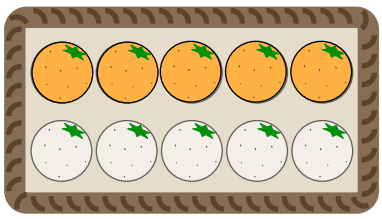

いくつといくつ

# いくつといくつ⑥

ねん　　くみ　　ばん

なまえ

10 に なるように に いろをぬって、
□ に かずを かきましょう。

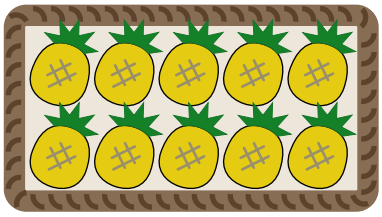

10

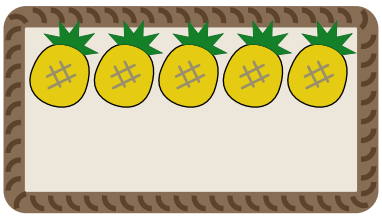

5 と 5

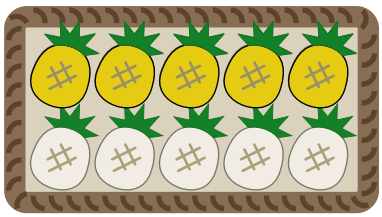

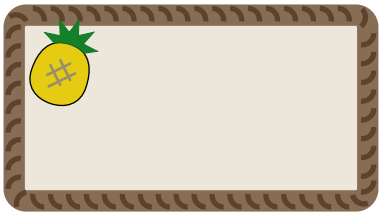

1 と 9

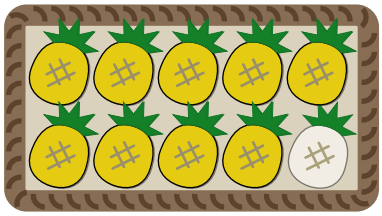

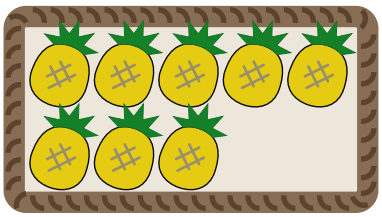

8 と 2

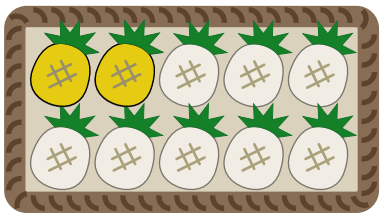

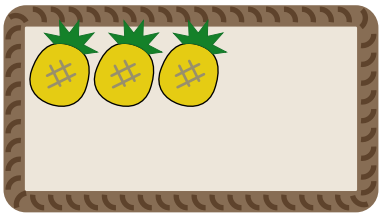

3 と 7

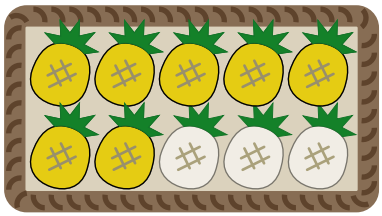

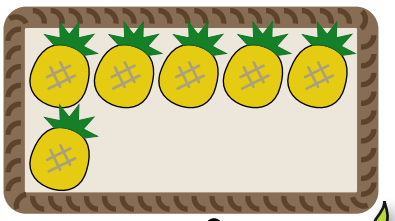

6 と 4

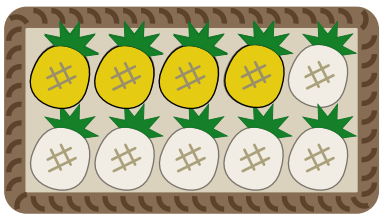

いくつといくつ

# いくつといくつ⑦

ねん　くみ　ばん

なまえ

10は いくつと いくつでしょう。

1 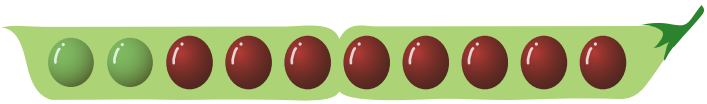 2 と 8

2 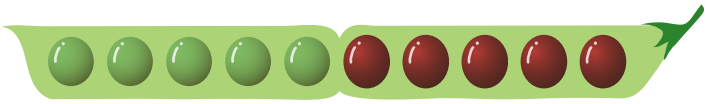 5 と 5

3 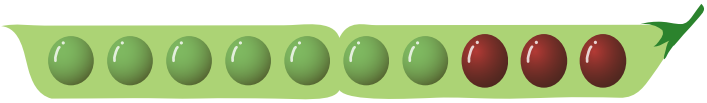 7 と 3

4 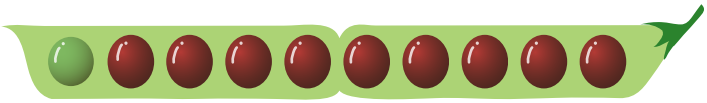 1 と 9

5 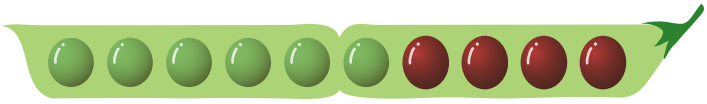 6 と 4

6 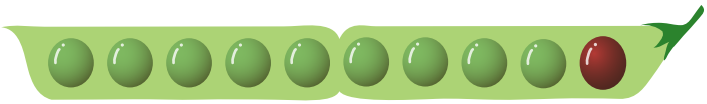 9 と 1

いくつといくつ

# あといくつかな

ねん　くみ　ばん

なまえ

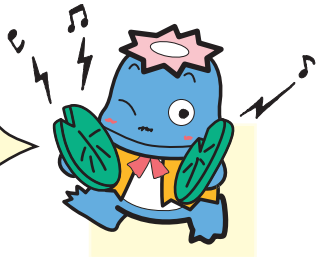

いくつと　いくつで　10に　なるかを　かんがえて
□に　あてはまる　かずを　かきましょう。

| | | | | | |
|---|---|---|---|---|---|
| 1 | と | 9 | で | 10 | |
| 7 | と | 3 | で | 10 | |
| 10 | と | 0 | で | 10 | |
| 4 | と | 6 | で | 10 | |
| 8 | と | 2 | で | 10 | |

| | | | | | |
|---|---|---|---|---|---|
| 6 | と | 4 | で | 10 | |
| 2 | と | 8 | で | 10 | |
| 5 | と | 5 | で | 10 | |
| 9 | と | 1 | で | 10 | |
| 3 | と | 7 | で | 10 | |

あといくつで 10になるか
よく かんがえよう！

いくつといくつ

# まとめ

ねん　くみ　ばん

なまえ

1　9 に なるように せん で むすびましょう。

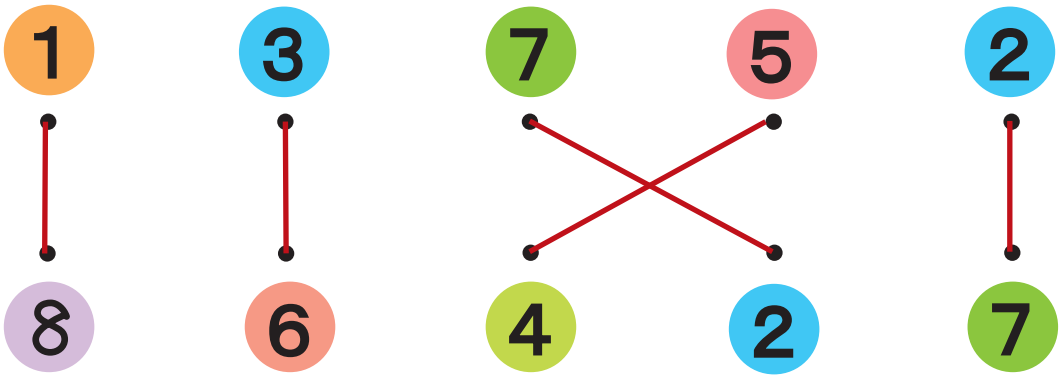


2　いぬ が 10 ぴき います。 かくれて いるのは なんびきでしょう。

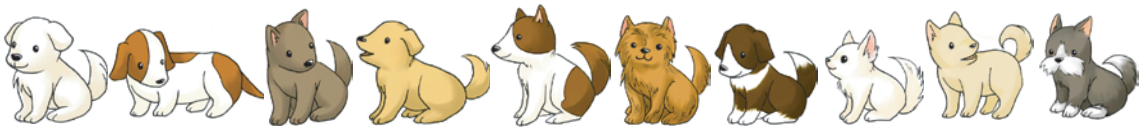

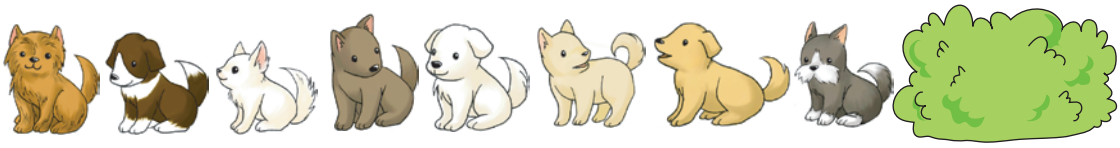

2 ひき

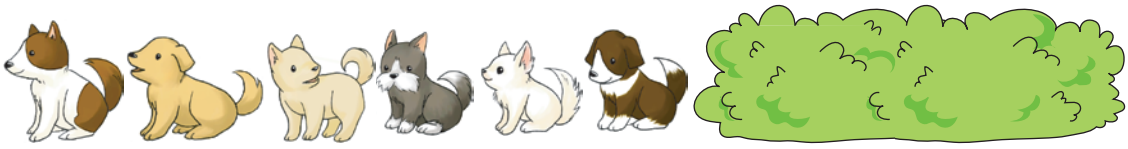

4 ひき

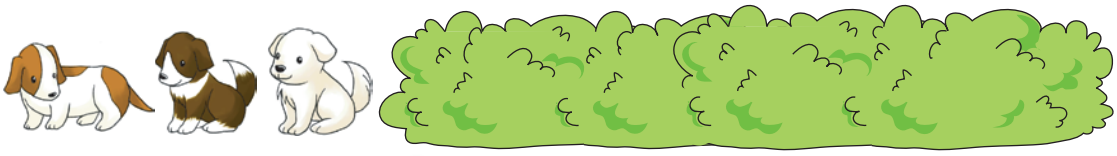

7 ひき