いくつといくつ

いくつといくつ①

ねん　くみ　ばん

なまえ

1 かずだけ ○ に いろを ぬりましょう。

① 5 は 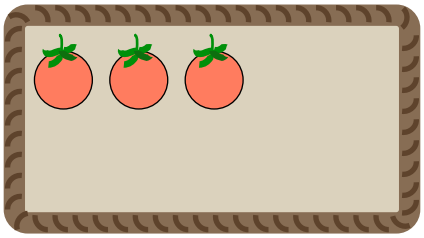 と 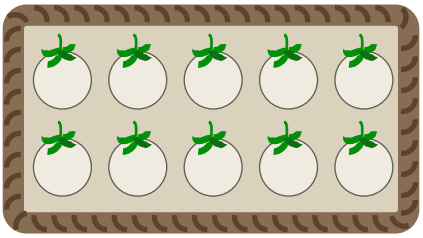

② 5 は 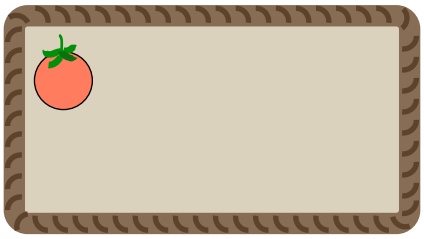 と 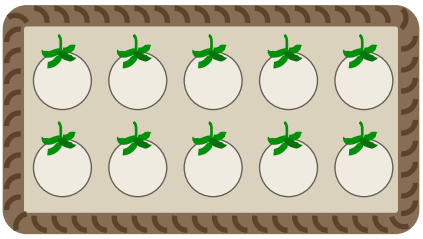

2 □ に かずを かきましょう。

① 5 は 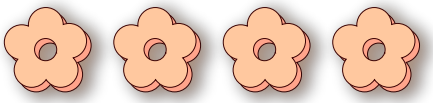 4 と 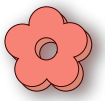 □

② 5 は 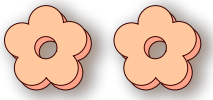 2 と 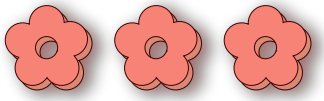 □

いくつといくつ

いくつといくつ②

ねん　　くみ　　ばん

なまえ

1 かずだけ ○ に いろを ぬりましょう。

① 6 は 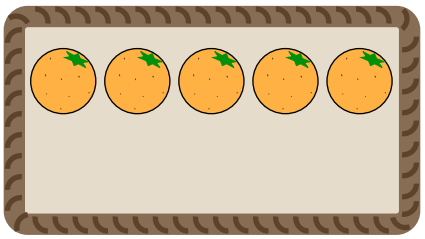 と 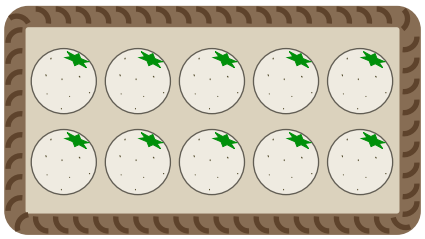

② 6 は 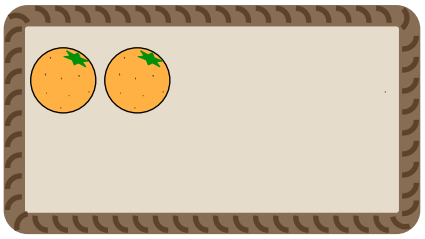 と 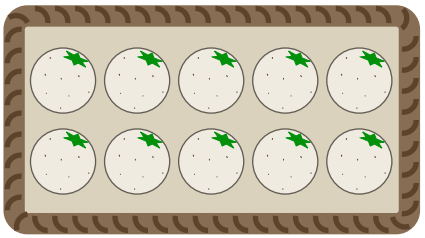

2 □ に かずを かきましょう。

① 6 は 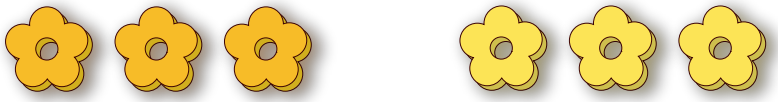 3 と □

② 6 は 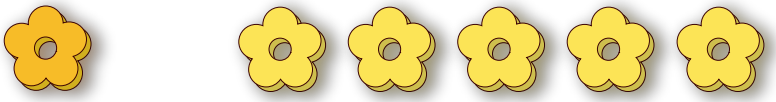 1 と □

いくつといくつ

いくつといくつ③

ねん　くみ　ばん

なまえ

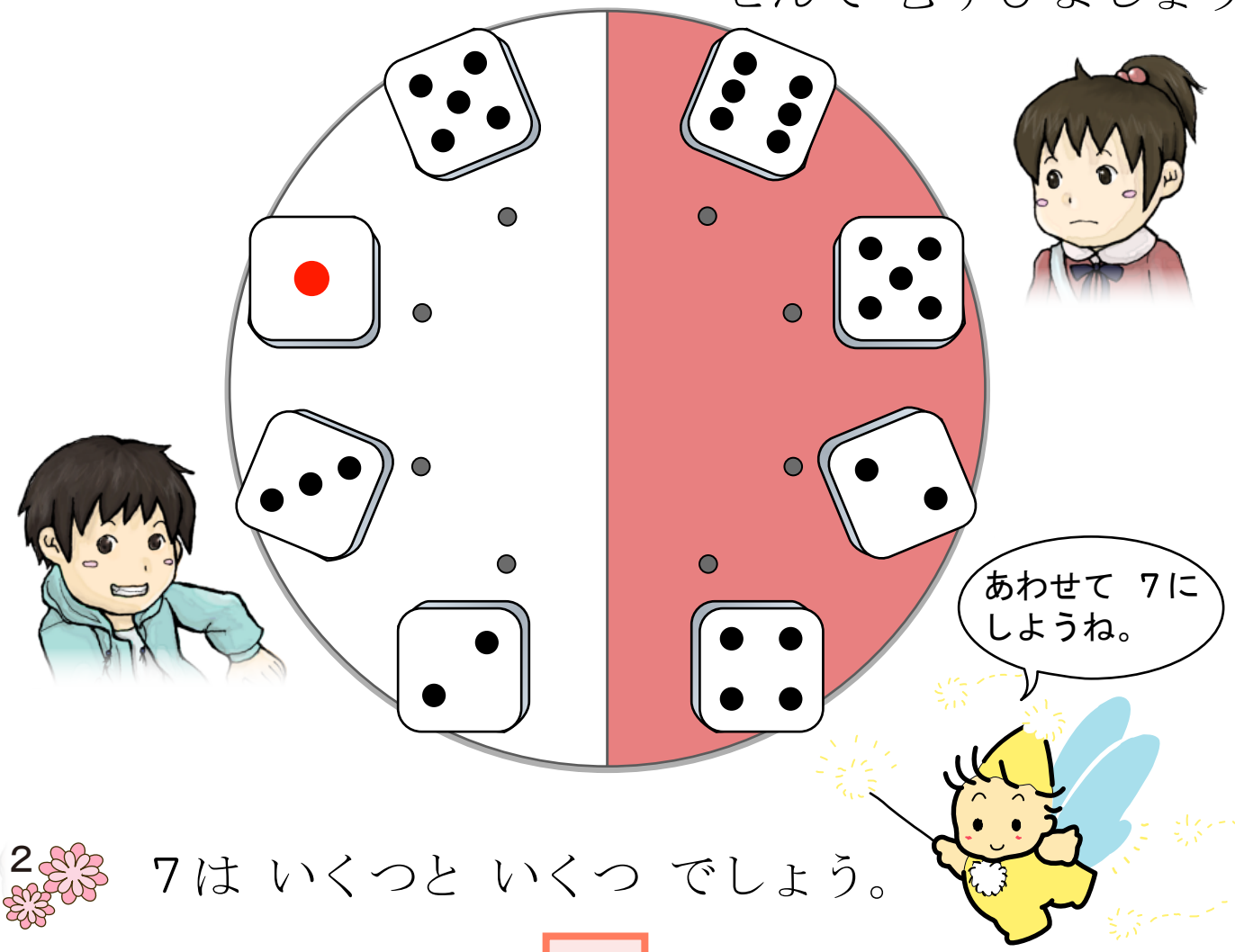

1 ちいむ ちいむ あわせて 7に なるように せんで むすびましょう。

2 7は いくつと いくつ でしょう。

1 7は 5と □

2 7は 1と □

いくつといくつ

いくつといくつ④

ねん　くみ　ばん

なまえ

8 は いくつと いくつ でしょう。

○ に いろを ぬって □ に かずを かきましょう。

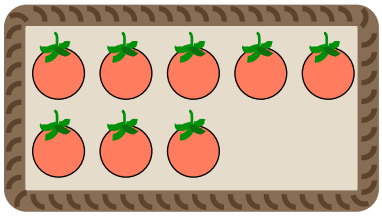

8

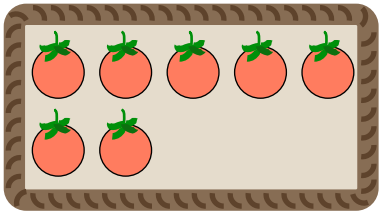

7 と □

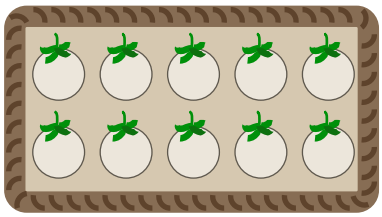

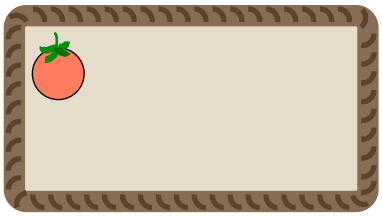

1 と □

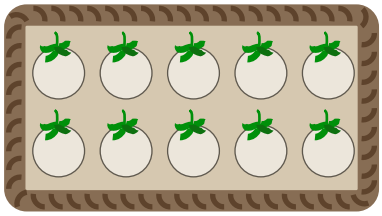

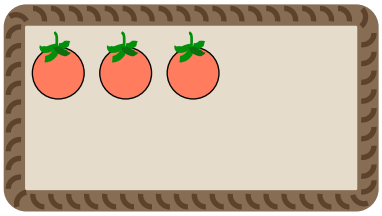

3 と □

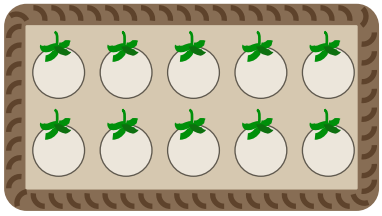

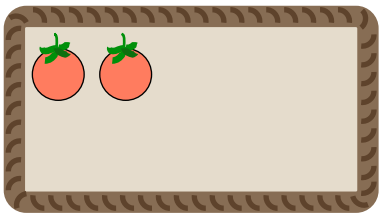

2 と □

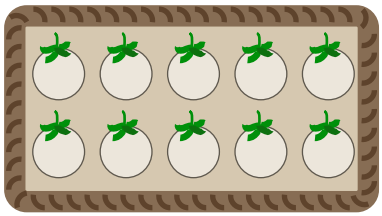

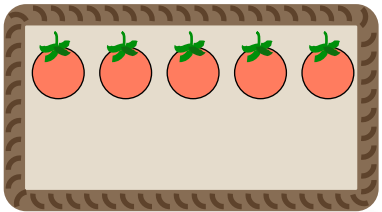

5 と □

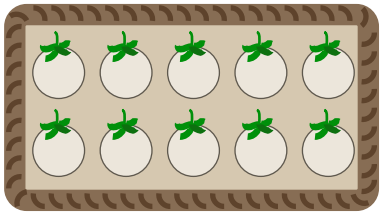

いくつといくつ

いくつといくつ⑤

ねん　くみ　ばん

なまえ

9は いくつといくつ でしょう。

○に いろを ぬって □に かずを かきましょう。

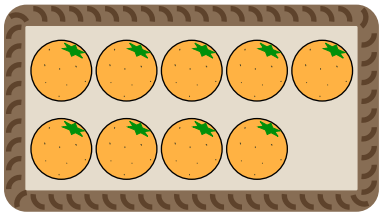

9

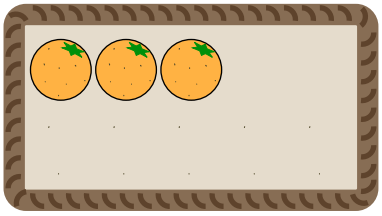

3 と □

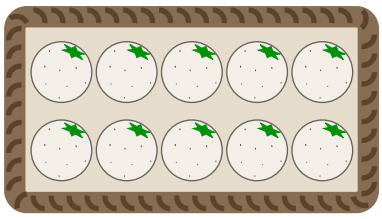

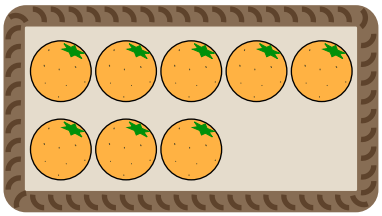

8 と □

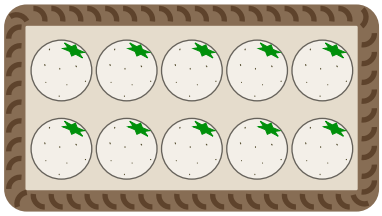

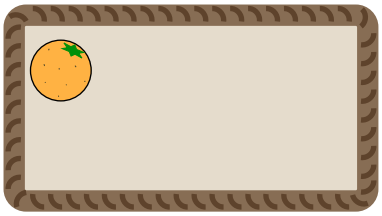

1 と □

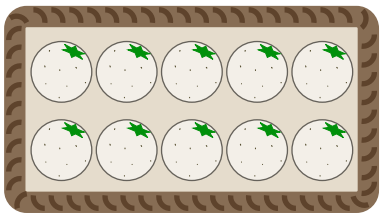

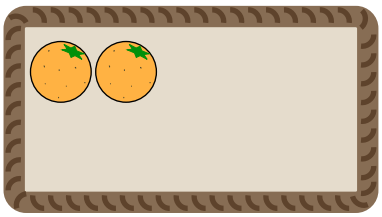

2 と □

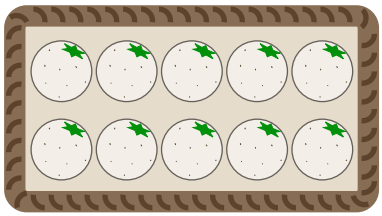

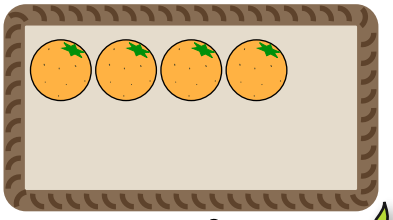

4 と □

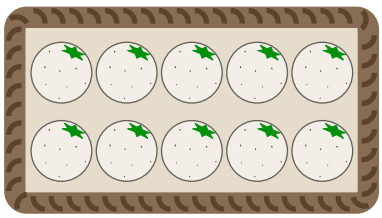

いくつといくつ

いくつといくつ⑥

ねん　くみ　ばん

なまえ

10 に なるように に いろをぬって、
□ に かずを かきましょう。

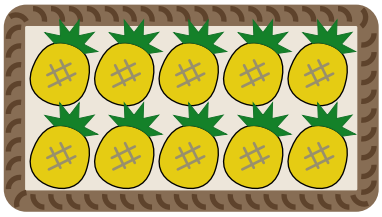

10

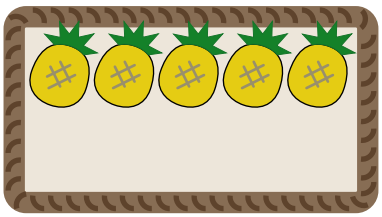

5 と □

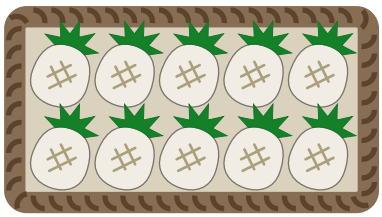

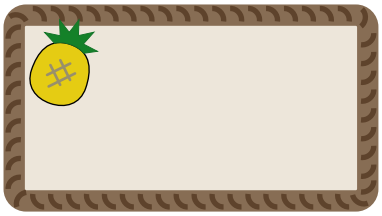

1 と □

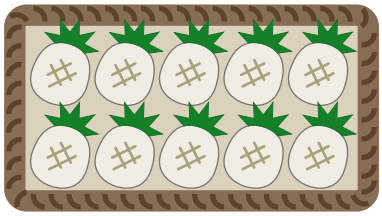

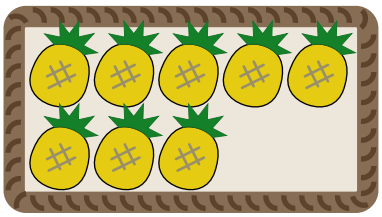

8 と □

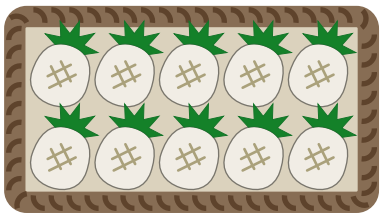

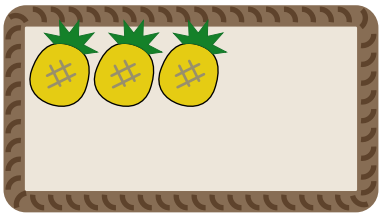

3 と □

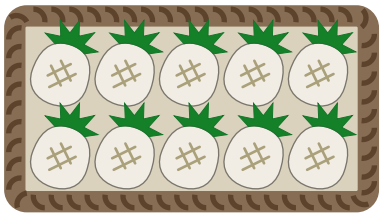

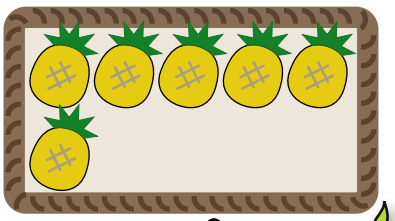

6 と □

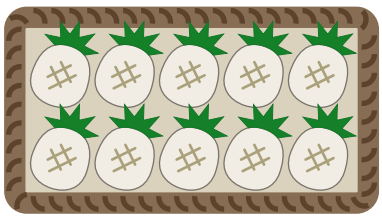

いくつといくつ

いくつといくつ⑦

ねん　くみ　ばん

なまえ

10は いくつと いくつでしょう。

1

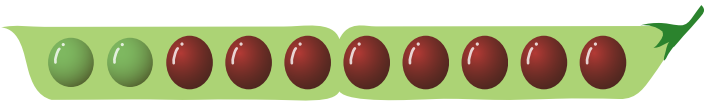

2 と

2

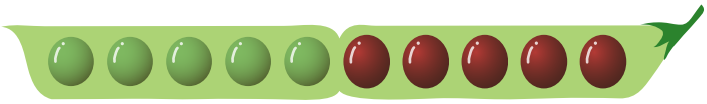

と

3

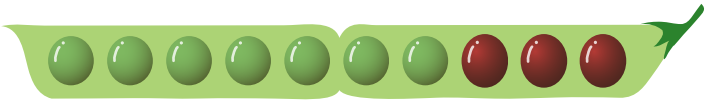

と

4

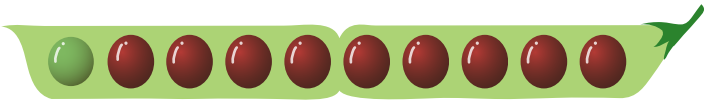

と

5

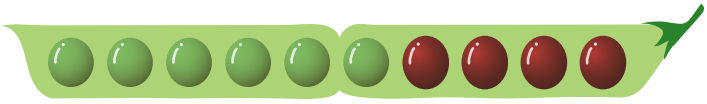

と

6

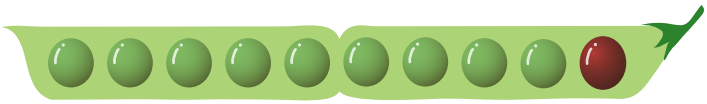

と

いくつといくつ

あといくつかな

ねん　　くみ　　ばん

なまえ

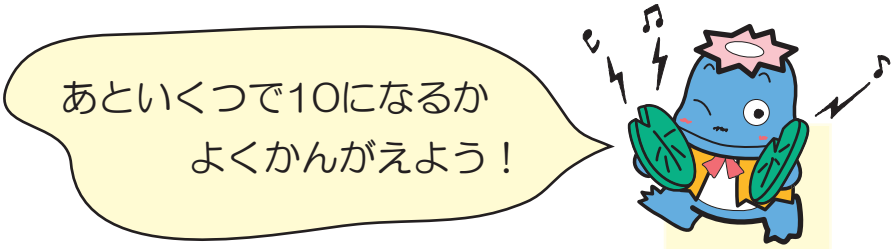

いくつと　いくつで　10に　なるかを　かんがえて
□に　あてはまる　かずを　かきましょう。

1 と □ で 10	6 と □ で 10
7 と □ で 10	2 と □ で 10
10 と □ で 10	5 と □ で 10
4 と □ で 10	9 と □ で 10
8 と □ で 10	3 と □ で 10

いくつといくつ

まとめ

ねん　くみ　ばん

なまえ

1 9 に なるように せん で むすびましょう。

1　3　7　5　2

8　6　4　2　7

2 いぬ が 10 ぴき います。 かくれて いるのは なんびきでしょう。

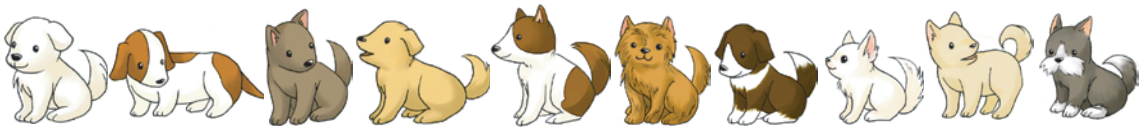

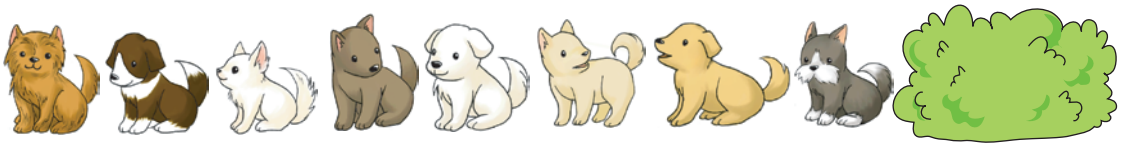

□ ひき

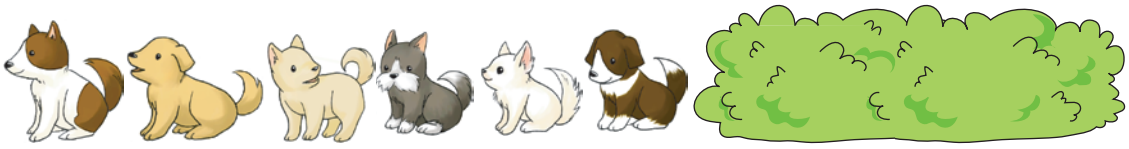

□ ひき

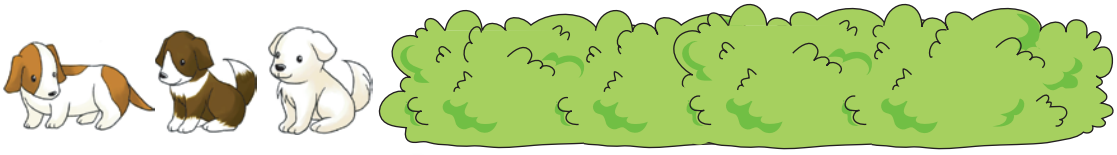

□ ひき